Pomoc dydaktyczna stanowi integralną część scenariusza zajęć z numeru 11.206 listopad 2018 miesięcznika BLIŻEJ PRZEDSZKOLA – materiały na grudzień.
Rysunki i zdjęcia chronione są prawami autorskimi – kopiowanie, odsprzedaż, dystrybucja w internecie lub wykorzystywanie w innych celach niż przeznaczono jest niedozwolone.

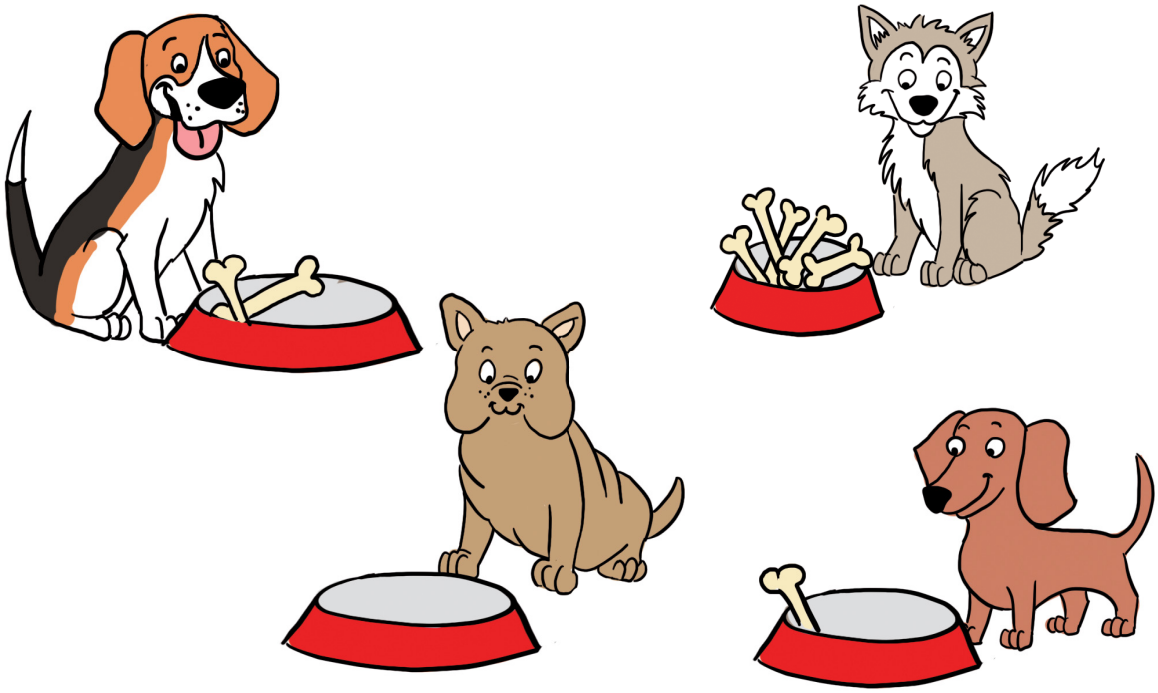

Który pies ma najwięcej kości w misce?
Dorysuj w pozostałych miskach tyle kości, aby wszystkie psy miały po równo.

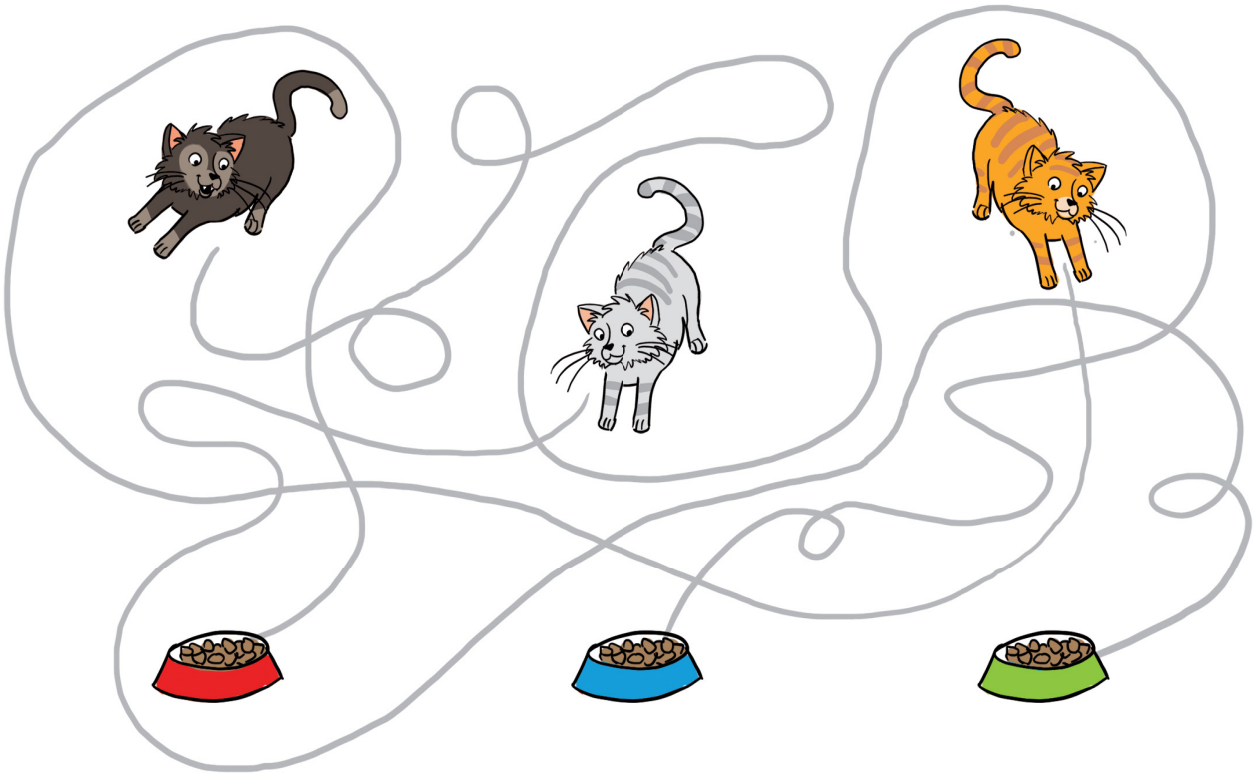

Koty w schronisku dostały jedzenie. Narysuj ołówkiem linie po śladzie, a dowiesz się, z której miski koty zjedzą posiłek.

Pomoc dydaktyczna stanowi integralną część scenariusza zajęć z numeru 11.206 listopad 2018 miesięcznika BLIŻEJ PRZEDSZKOLA – materiały na grudzień.
Rysunki i zdjęcia chronione są prawami autorskimi – kopiowanie, odsprzedaż, dystrybucja w internecie lub wykorzystywanie w innych celach niż przeznaczono jest niedozwolone.

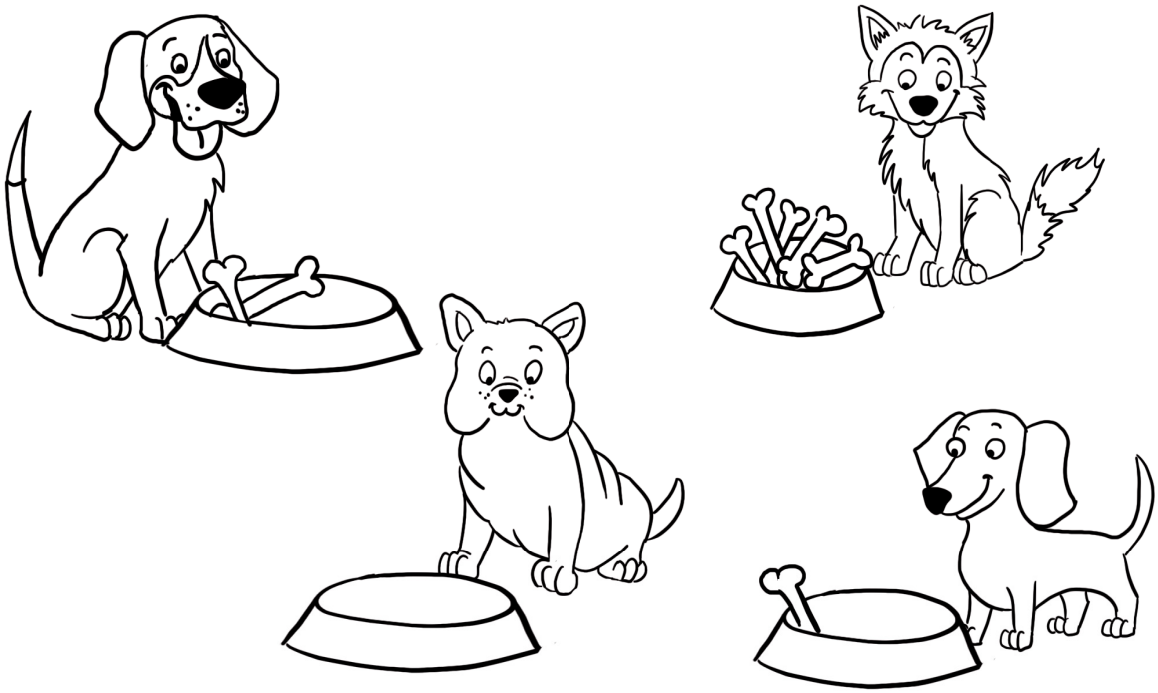

Który pies ma najwięcej kości w misce?
Dorysuj w pozostałych miskach tyle kości, aby wszystkie psy miały po równo.

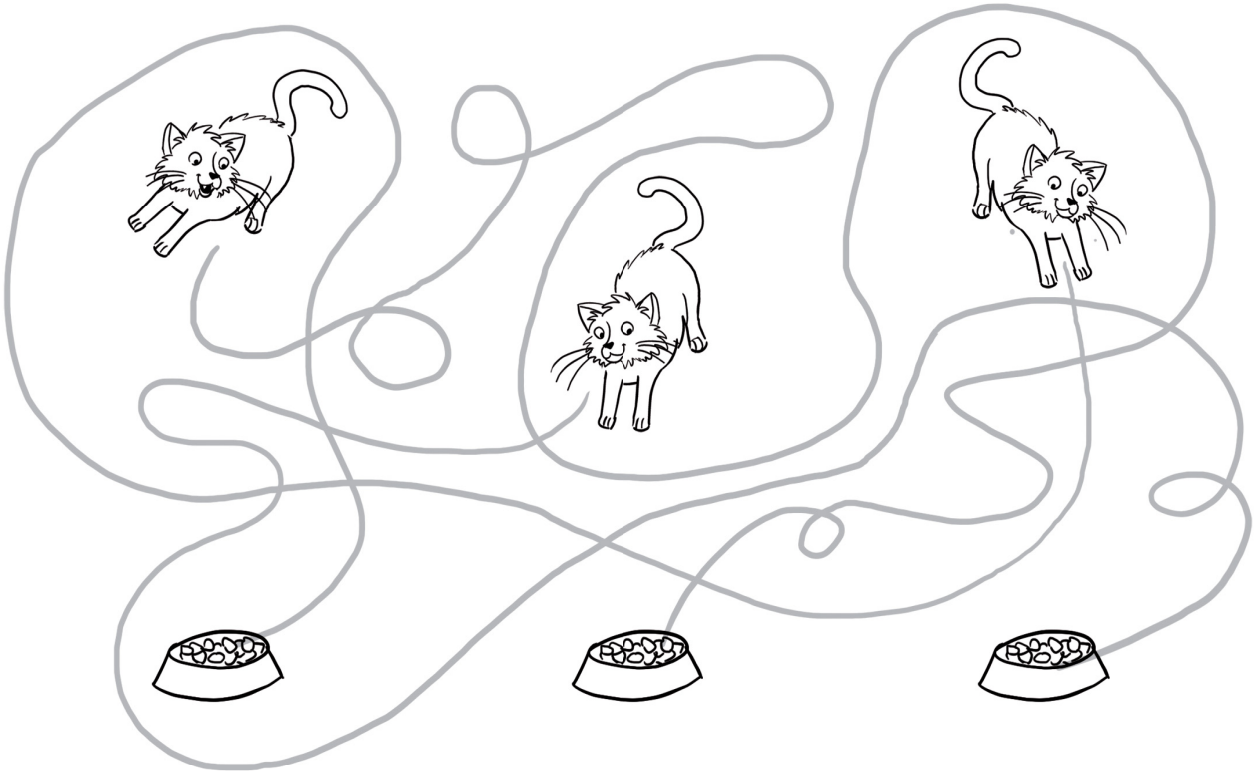

Koty w schronisku dostały jedzenie.
Narysuj ołówkiem linie po śladzie, a dowiesz się, z której miski koty zjedzą posiłek.